Mise en train

a.

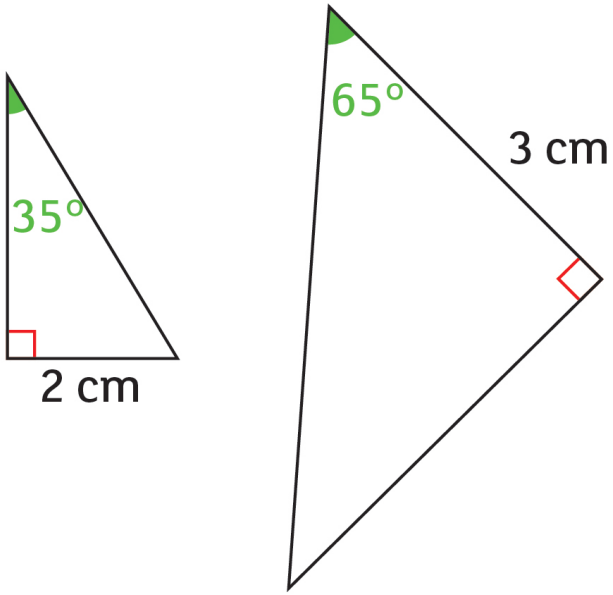

Y a-t-il une relation d'agrandissement entre ces deux triangles ?

Si oui, quel est le coefficient ?

b.

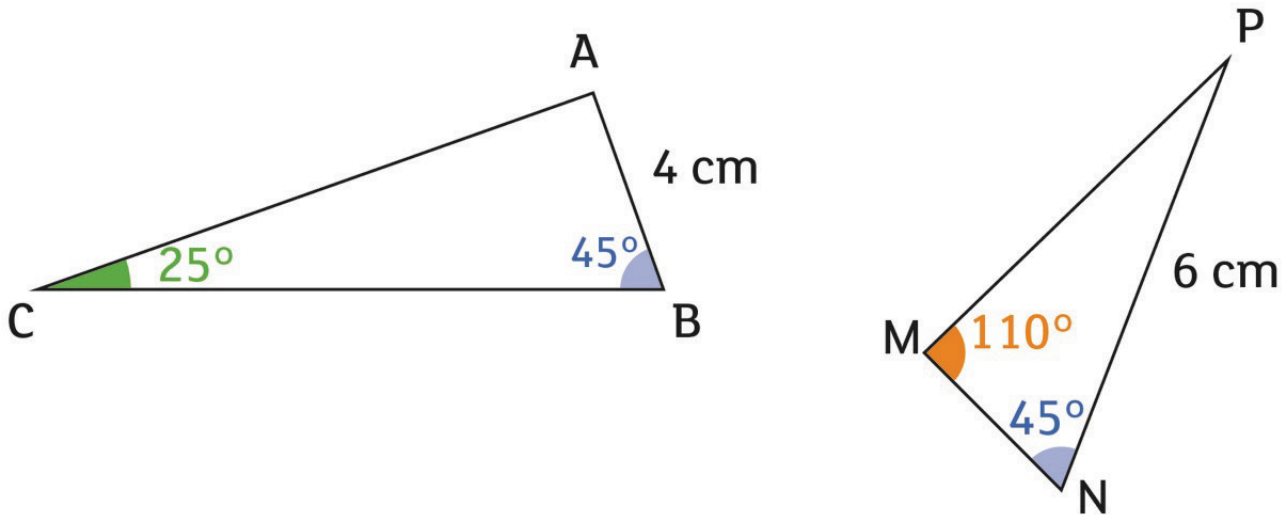

Y a-t-il une relation d'agrandissement entre ces deux triangles ?

Si oui, quel est le coefficient ?

Mise en train

c.

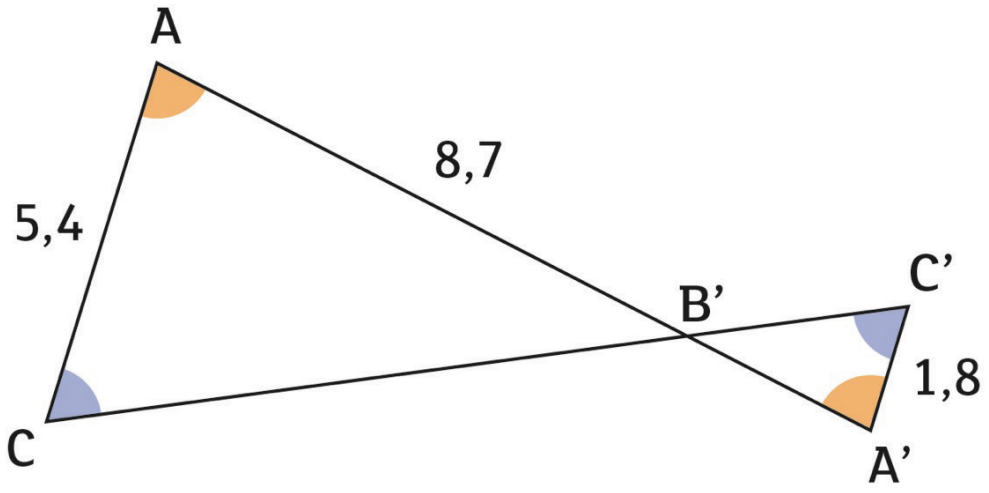

Y a-t-il une relation d'agrandissement entre ces deux triangles ?

Si oui, quel est le coefficient ?